ARTES

4º ANO

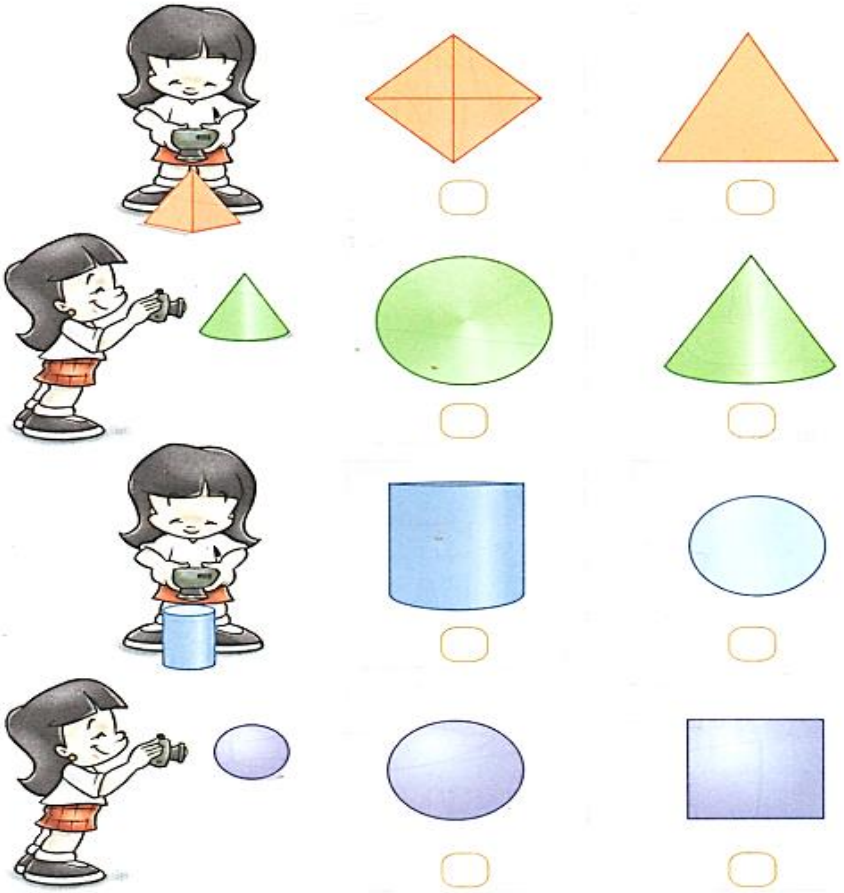

1º)Observe a posição em a criança fotografa e marque a ilustração que representa a fotografia correta.

2)

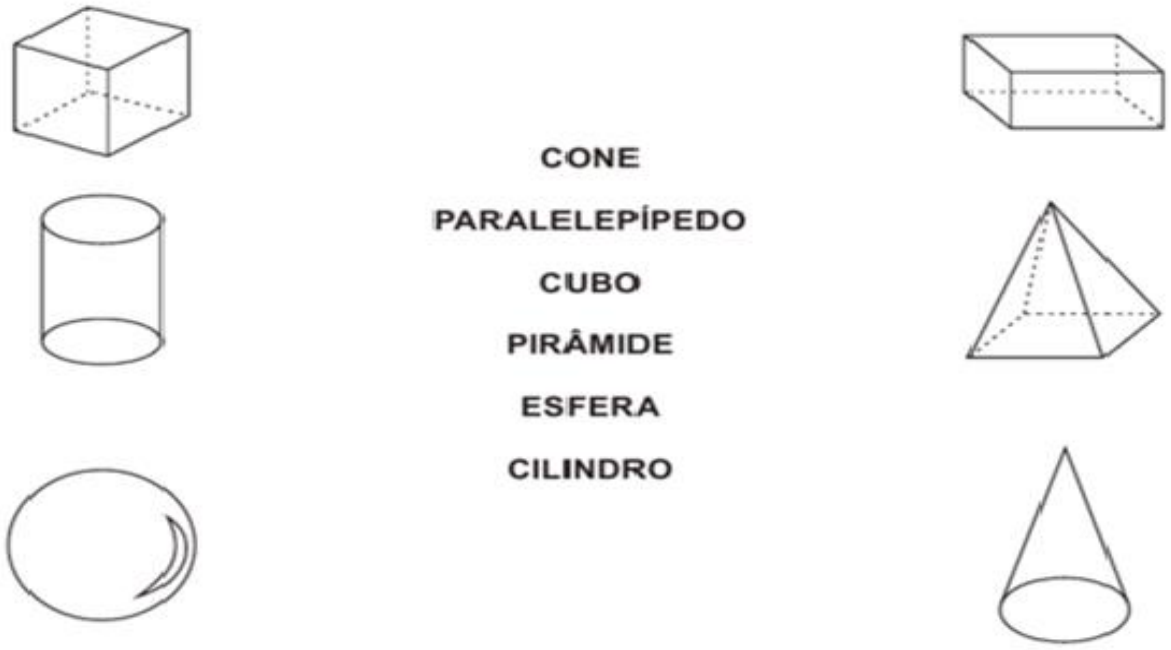

LIGUE CADA SÓLIDO GEOMÉTRICO AO SEU NOME:

3)

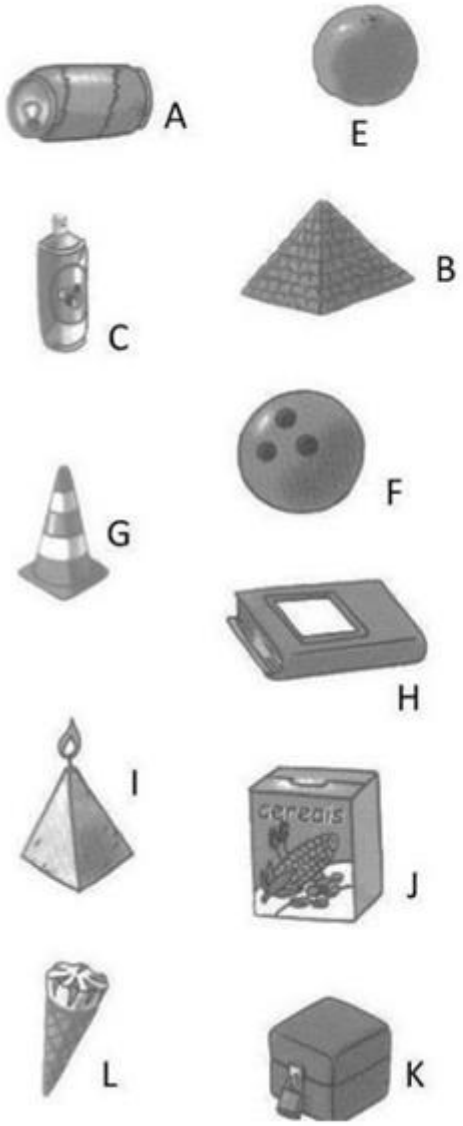

Estes objetos têm formas de sólidos geométricos. Observe e complete o quadro conforme o exemplo:

	NOME DO SÓLIDO	OBJETO CORRESPONDENTE
	Esfera	E
		F